BACCALAURÉAT PROFESSIONNEL

ÉPREUVE DE TRAVAUX PRATIQUES DE SCIENCES PHYSIQUES

SUJET EII.1

Ce document comprend :

- une fiche descriptive du sujet destinée à l'examinateur : Page 2/5
- une fiche descriptive du matériel destinée à l'examinateur : Page 3/5
- une grille d'évaluation, utilisée pendant la séance, destinée à l'examinateur : Page 4/5
- une grille d'évaluation globale destinée à l'examinateur : Page 5/5
- un document « sujet » destiné au candidat sur lequel figurent l'énoncé du sujet, ainsi que les emplacements pour les réponses : Pages 1/3 à 3/3

Les paginations des documents destinés à l'examinateur et au candidat sont distinctes.

ÉLECTRICITÉ II

VISUALISATION DE DEUX TENSIONS ALTERNATIVES SINUSOÏDALES

FICHE DESCRIPTIVE DU SUJET DESTINÉE A L'EXAMINATEUR

SUJET : VISUALISATION DE DEUX TENSIONS ALTERNATIVES SINUSOÏDALES

1 - OBJECTIFS :

Les manipulations proposées permettent de mettre en oeuvre et d'évaluer :

les méthodes et savoir-faire expérimentaux suivants :

- Utiliser un appareil de mesure ;
- Réaliser un montage expérimental à partir d'un schéma ;
- Exécuter un protocole expérimental.

le compte rendu d'une étude expérimentale :

- Rendre compte d'observations ;
- Interpréter et exploiter des résultats expérimentaux.

2 - MANIPULATIONS :

- matériel utilisé : voir fiche jointe ;
- déroulement : voir le sujet élève ;
- remarques et conseils :
  - le GBF sera préréglé à 1000 Hz et la tension minimale ;
  - l'oscilloscope est préréglé de la manière suivante :
  - en absence de signal, les deux traces sont confondues avec l'axe horizontal.
  - sensibilité verticale au minimum.
  - sensibilité horizontale réglée sur la plus grande fréquence de balayage ;
  - couplage DC.

3 - ÉVALUATION :

L'examinateur qui évalue intervient à la demande du candidat. Il doit cependant suivre le déroulement de l'épreuve pour chaque candidat et intervenir en cas de problème, afin de lui permettre de réaliser la partie expérimentale attendue. Cette intervention est à prendre en compte dans l'évaluation. Aucune étoile n'est attribuée pour cette tâche.

Évaluation pendant la séance :

- Utiliser la « grille d'évaluation pendant la séance ».
- Comme pour tout oral, aucune information sur l'évaluation, ni partielle ni globale, ne doit être portée à la connaissance du candidat.
- À l'appel du candidat, effectuer les vérifications décrites sur la grille.

Pour chaque vérification, entourer, en cas de réussite, une ou plusieurs étoiles suivant le degré de maîtrise de la compétence évaluée (des critères d'évaluation sont proposés sur la grille). Le nombre total d'étoiles défini pour chaque vérification pondère l'importance ou la difficulté des compétences correspondantes.

- **Pour un appel, l'examinateur évalue une ou plusieurs tâches.**
  Lorsque l'examinateur est obligé d'intervenir dans le cas d'un montage incorrect ou d'une manipulation erronée, aucune étoile n'est attribuée pour cette tâche.

Évaluation globale chiffrée (grille d'évaluation globale) :

- Convertir l'évaluation réalisée pendant la séance en une note chiffrée : chaque étoile entourée vaut 1 point.
- Corriger l'exploitation des résultats expérimentaux : le barème figure sur le document.

FICHE DE MATERIEL DESTINÉE À L'EXAMINATEUR

SUJET : VISUALISATION DE DEUX TENSIONS ALTERNATIVES SINUSOÏDALES

Lorsque le matériel disponible dans l'établissement n'est pas identique à celui proposé dans les sujets, les examinateurs ont la faculté d'adapter ces propositions à la condition expresse que cela n'entraîne pas une modification du sujet et par conséquent du travail demandé aux candidats.

PAR POSTE CANDIDAT :

- un générateur basse fréquence (GBF) ;
- un multimètre ;
- un oscilloscope;
- un interrupteur simple ;
- un condensateur de capacité 2,2 μF ;
- une résistance de 100 Ω ; 1 W ;
- connectique.

POSTE EXAMINATEUR :

- un appareil de chaque sorte en réserve.

BACCALAURÉAT PROFESSIONNEL

ÉPREUVE DE TRAVAUX PRATIQUES DE SCIENCES PHYSIQUES

GRILLE D'ÉVALUATION PENDANT LA SÉANCE

SUJET : VISUALISATION DE DEUX TENSIONS ALTERNATIVES SINUSOÏDALES

NOM et Prénom du CANDIDAT : **N° :**

Date et heure évaluation : **N° poste de travail :**

Appels	Vérifications des tâches	Évaluations
Appel n° 1	Respect du montage Respect de la mesure	* * *
	Branchement du multimètre AC Sélection de la fonction	* *
	GBF réglage de la tension Sélection du signal sinusoïdal	* *
Appel n° 2	Branchement de l'oscilloscope Réglage sensibilité horizontale Réglage sensibilité verticale	* * * *
Appel n° 3	Voie Y_B Réglage sensibilité verticale	* *
Appel n° 4	Remise en état poste de travail	*

Pour un appel, l'examinateur évalue une ou plusieurs tâches.
Lorsque l'examinateur est obligé d'intervenir dans le cas d'un montage incorrect ou d'une manipulation erronée, aucune étoile n'est attribuée pour cette tâche.

BACCALAURÉAT PROFESSIONNEL

ÉPREUVE DE TRAVAUX PRATIQUES DE SCIENCES PHYSIQUES

GRILLE D'ÉVALUATION GLOBALE

SUJET : VISUALISATION DE DEUX TENSIONS ALTERNATIVES SINUSOÏDALES

NOM et Prénom du CANDIDAT : **N° :**

Date et heure évaluation : **N° poste de travail :**

	Barème	**Note**
Évaluation pendant la séance (Chaque étoile vaut 1 point)	14	
Exploitation des résultats expérimentaux		
Dessin Y_A Mesure de la période Fréquence	1 1 1	
Dessin Y_B Mesure de *d* Calcul de *t*	1 1,5 0,5	

NOMS ET SIGNATURES DES EXAMINATEURS	**Note sur 20**	

BACCALAURÉAT PROFESSIONNEL

ÉPREUVE DE TRAVAUX PRATIQUES DE SCIENCES PHYSIQUES

SUJET DESTINÉ AU CANDIDAT :

VISUALISATION DE DEUX TENSIONS ALTERNATIVES SINUSOÏDALES.

NOM et Prénom du CANDIDAT :	**N° :**
Date et heure évaluation :	**N° poste de travail :**

L'examinateur intervient à la demande du candidat ou quand il le juge utile.

Dans la suite du document, ce symbole signifie « Appeler l'examinateur ».

BUT DES MANIPULATIONS :

Comportement d'un circuit RC alimenté par une tension alternative sinusoïdale.

TRAVAIL À RÉALISER :

1.

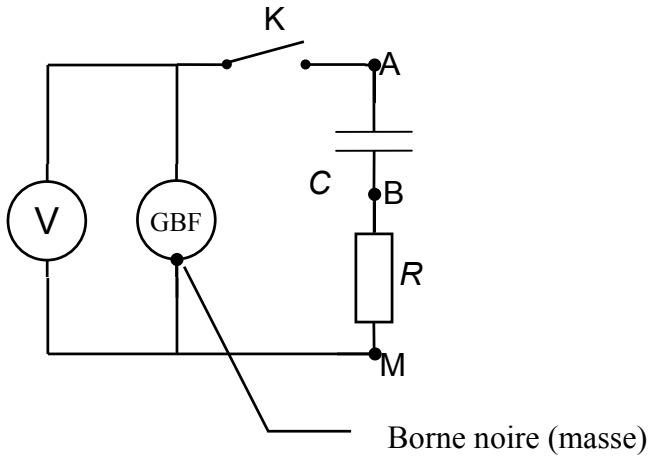

Première manipulation

Réaliser le montage ci-dessous :

Appel n° 1
Faire vérifier le montage.
Devant l'examinateur :
- régler le GBF afin qu'il délivre un signal alternatif sinusoïdal ;
- régler l'amplitude du GBF pour obtenir une tension de 3V.

2.

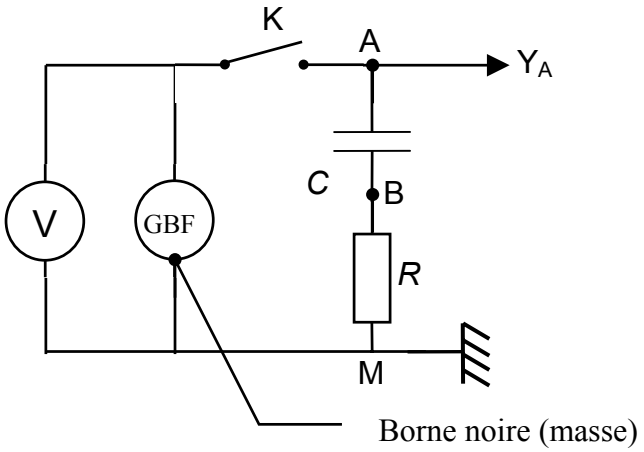

Deuxième manipulation

Compléter le montage précédent en branchant l'oscilloscope comme l'indique le schéma ci-dessous :

Fermer l'interrupteur K
Régler la sensibilité horizontale sur 0,1 ms/div.
Visualiser la tension U_{AM} en agissant sur la sensibilité verticale pour obtenir un signal le plus grand possible.

Appel n° 2
Faire vérifier le montage et la courbe obtenue sur l'oscilloscope.

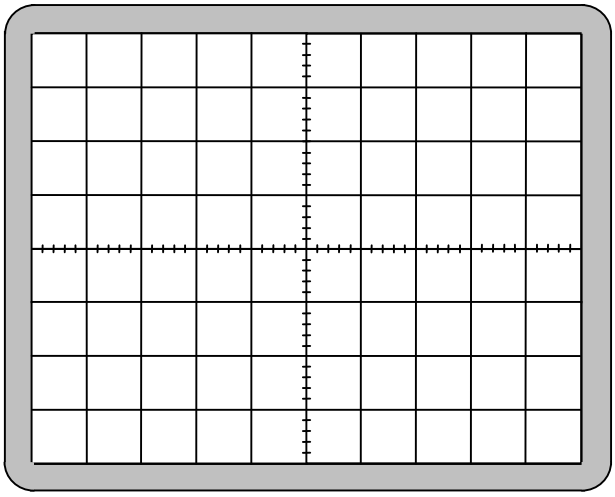

Relever l'oscillogramme sur le dessin de l'écran ci-dessous

Mesurer la période T en seconde

T = ……

Calculer la fréquence en hertz (Hz) $f = \dfrac{1}{T}$

f = ……

3. *Troisième manipulation*

Appel n° 3.
Devant l'examinateur :
- relier le point B à la voie Y_B ;
- régler la sensibilité verticale de la voie Y_B afin que la deuxième courbe ait une amplitude voisine de la première.

Relever l'oscillogramme sur le dessin de l'écran ci-dessous en utilisant une couleur différente de la première courbe.

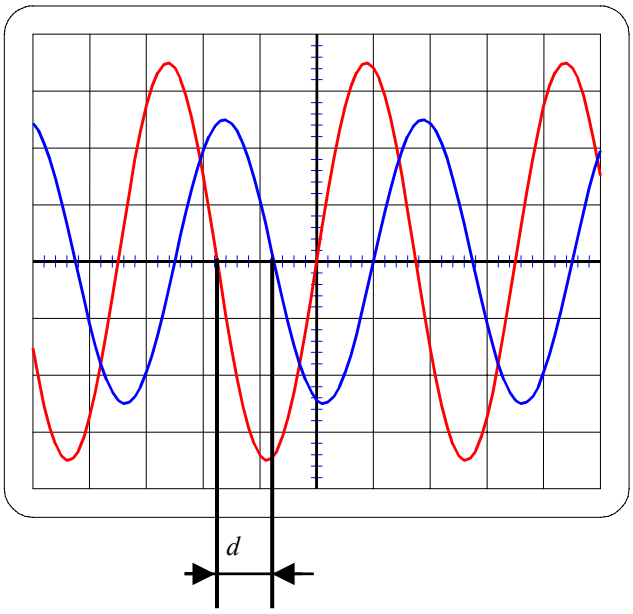

Mesurer le décalage *d* (en division) entre les deux courbes comme indiqué sur la figure ci-dessous.

d = ……

En déduire le décalage *t* en milliseconde :

t = *d* x 0.1 =……

Appel n° 4
Faire vérifier la remise en état du poste de travail et remettre ce document à l'examinateur.